FAMILIA DEL 100

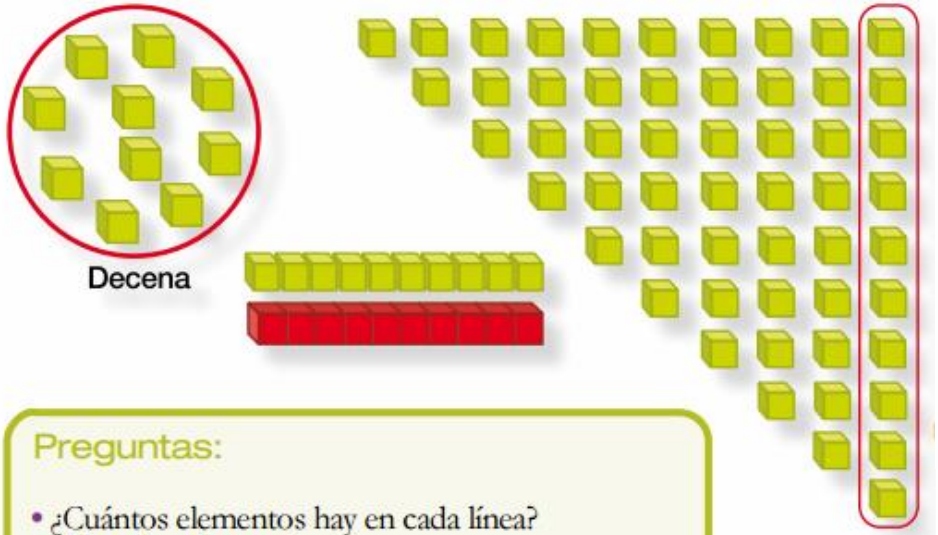

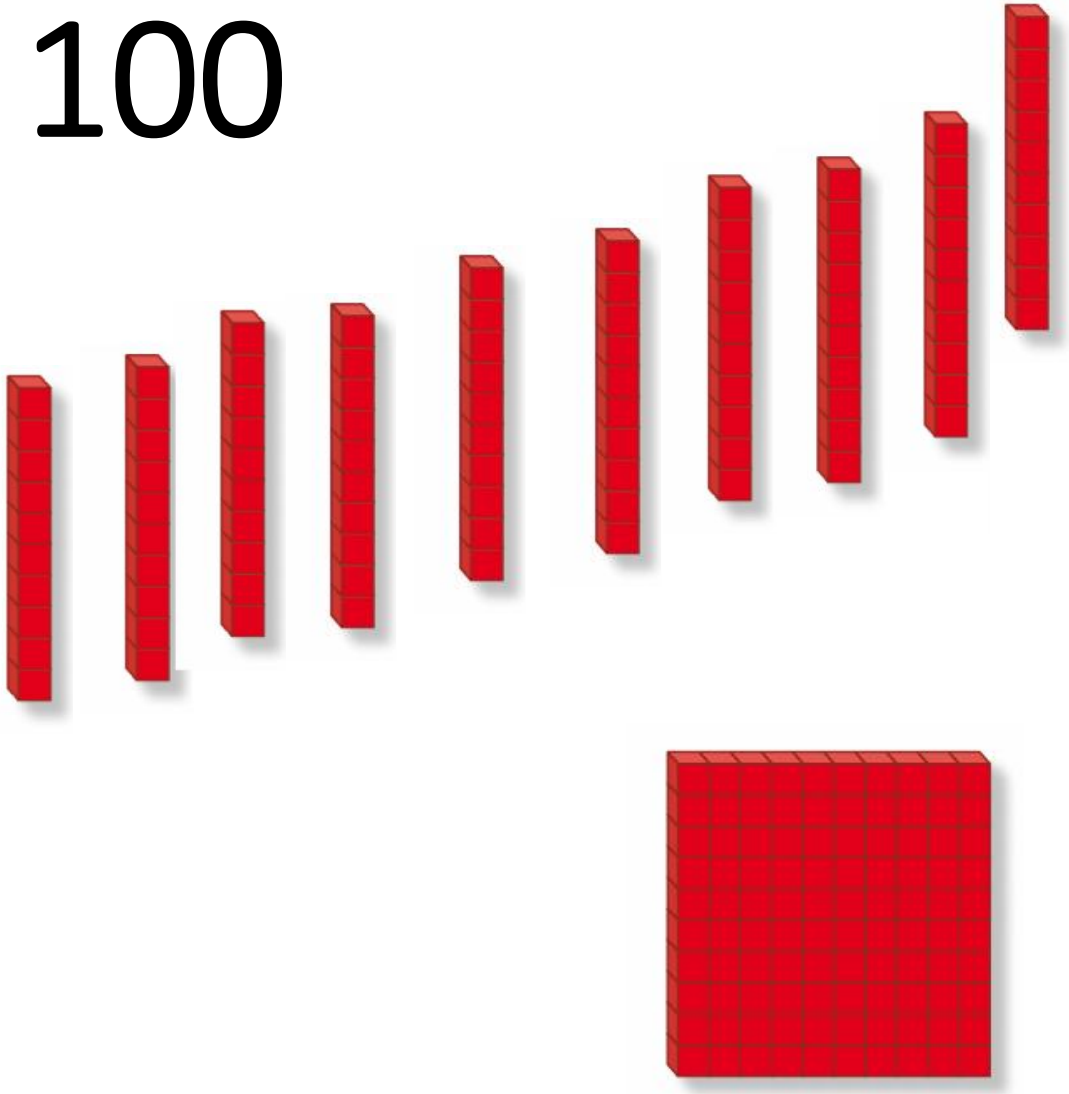

Preguntas:

- ¿Cuántos elementos hay en cada línea?
- ¿En cada columna?

Objetivo: **Aprender y recordar las unidades, decenas, centenas y la familia del 100.**

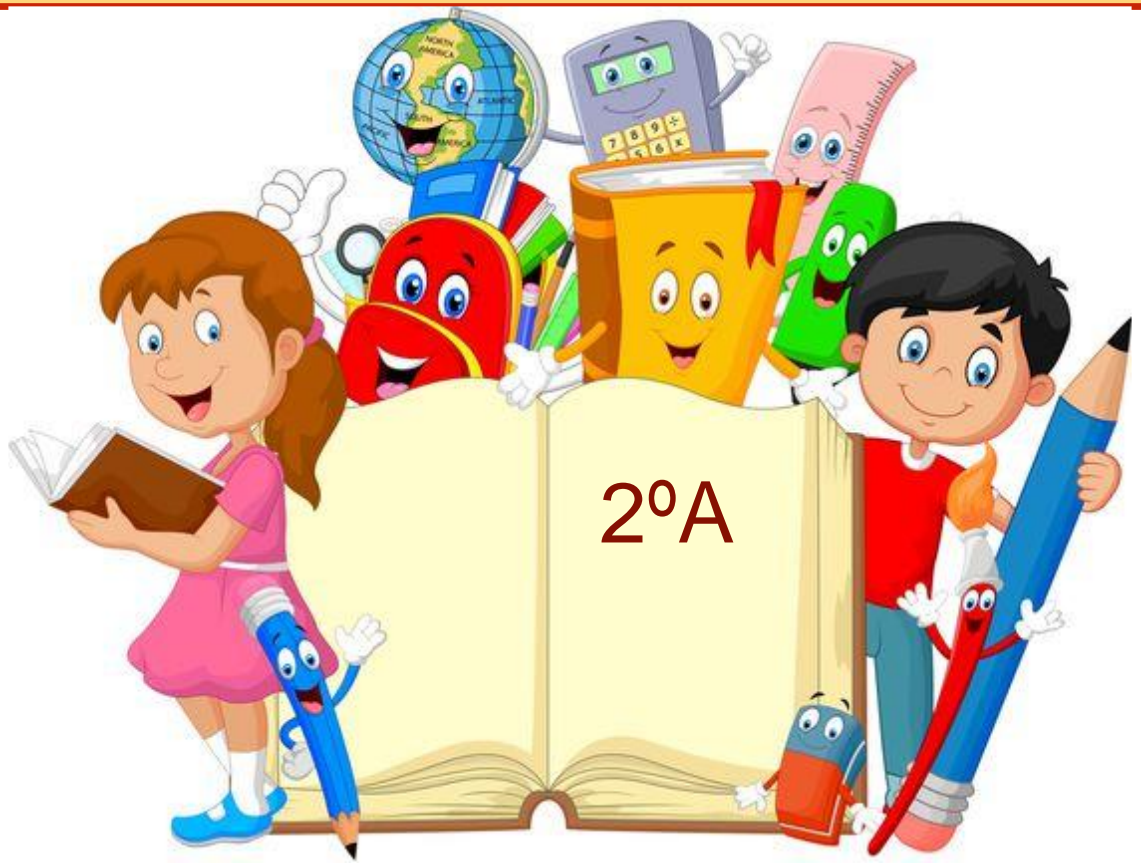

Recordemos a cuanto equivalen…

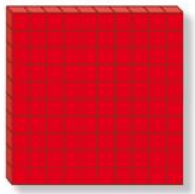

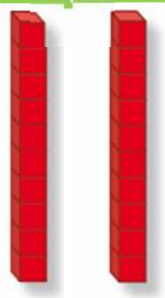

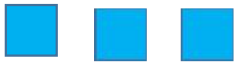

C	D	U
1	2	3

Objetivo: Conocer la familia del cien.

Te invito a leer los siguientes números.

90	78	100	113	109
122	130	140	150	180
143	185	174	191	164

Objetivo: Conocer la familia del cien.

Te invito a leer los siguientes números.

70	18	100	103	139
120	135	145	10	160
117	145	154	19	114

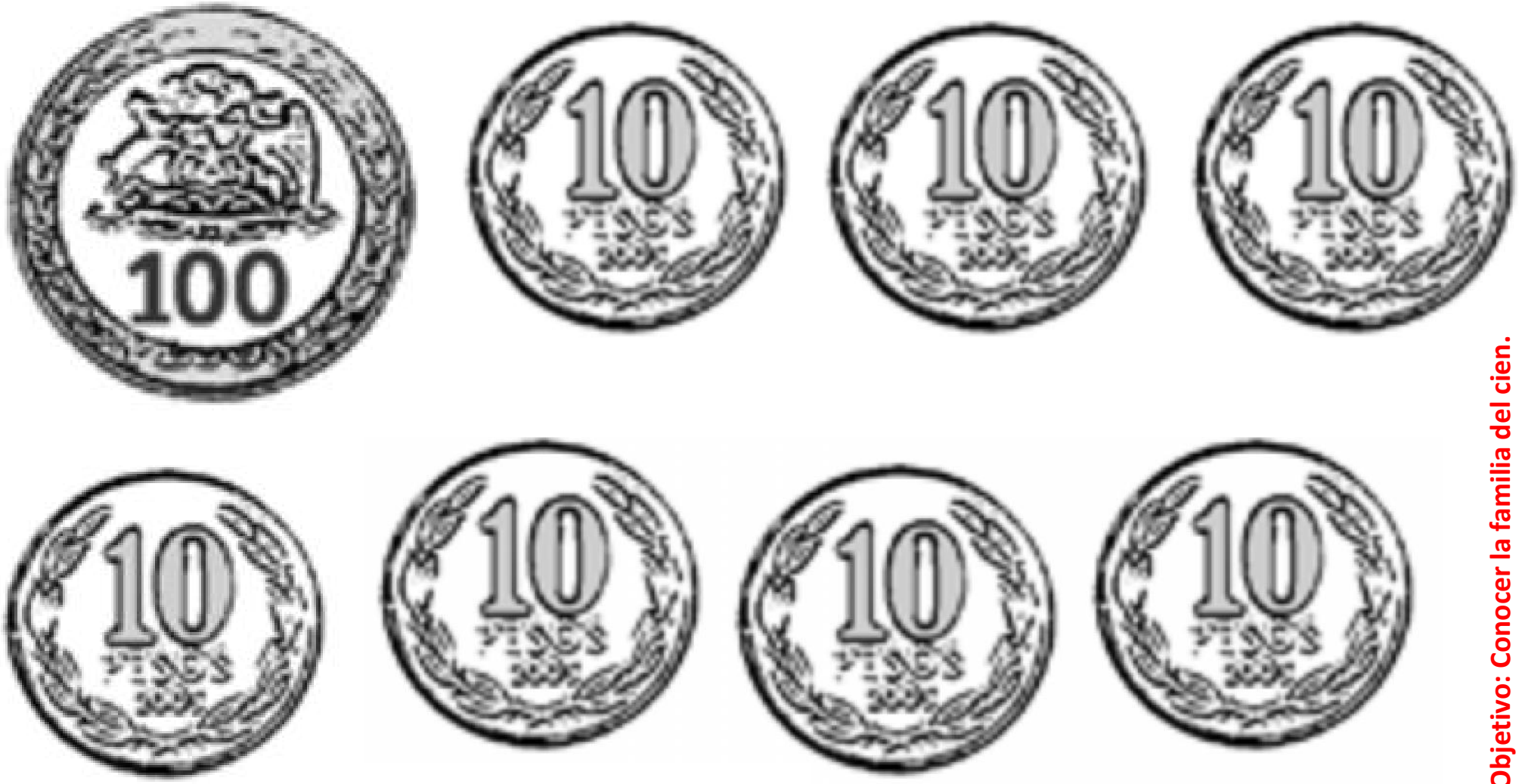

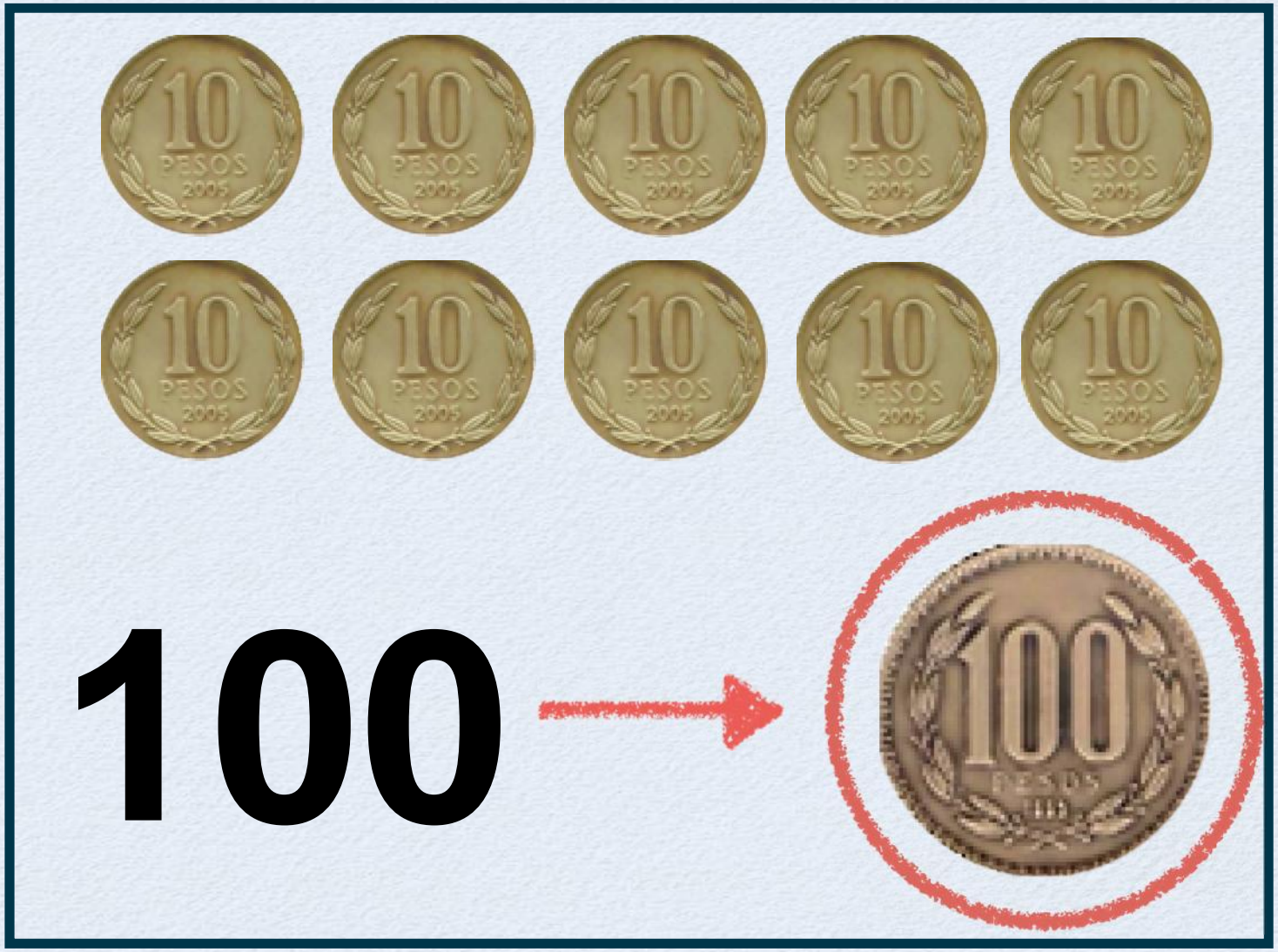

¿Cuánto dinero hay?

Objetivo: Conocer la familia del cien.

10 PESOS 2005
100
100 PESOS

Completa oralmente con los números que faltan

Objetivo: Conocer la familia del cien.

100	101	102	103	104	105	106	107	108	109
110									
120									
130									
140									
150									
160									
170									
180									
190									